MB1 LU 9 und 13 Aufgaben Netze Abwicklungen

1.

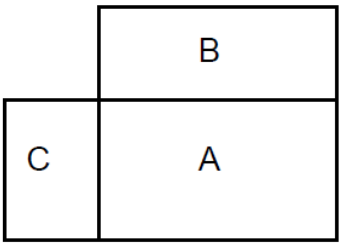

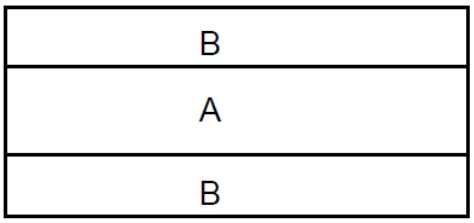

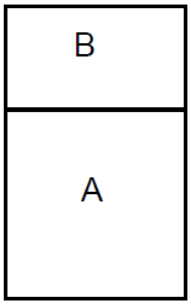

Vervollständige diese Quaderabwicklungen:

2.

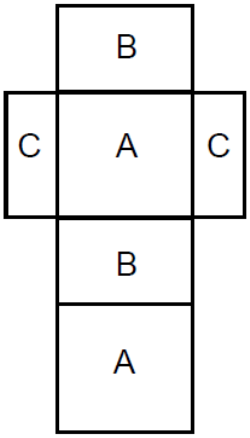

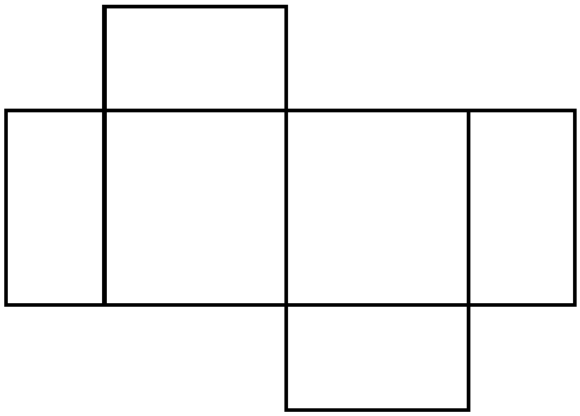

Was ist hier falsch? Korrigiere!

3. Zeichne eine Quaderabwicklung eines Quaders mit Länge 3 cm, Breite 2,5 cm und Höhe 1,5 cm

MB1 LU 9 und 13 Aufgaben Netze Abwicklungen **Lösungen**

1.

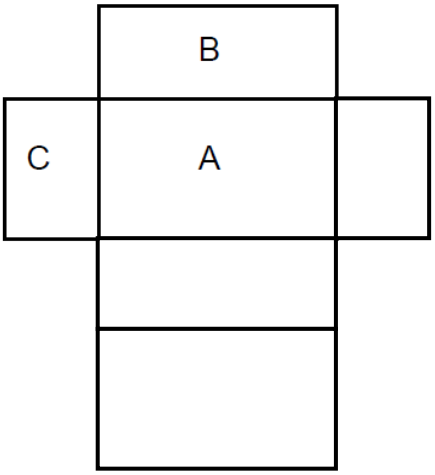

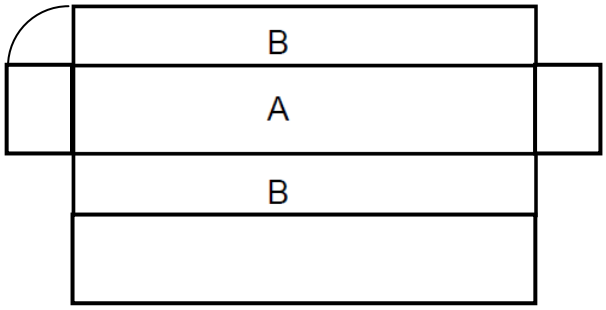

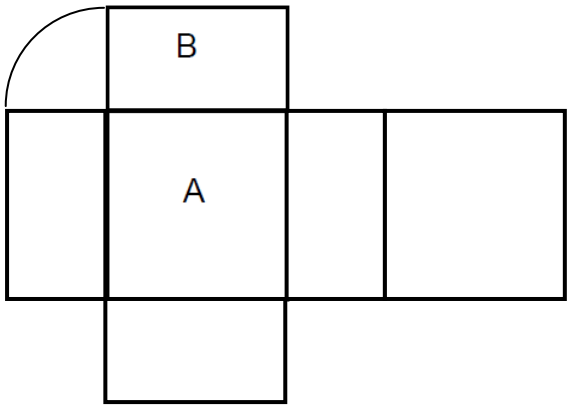

Vervollständige diese Quaderabwicklungen:

2.

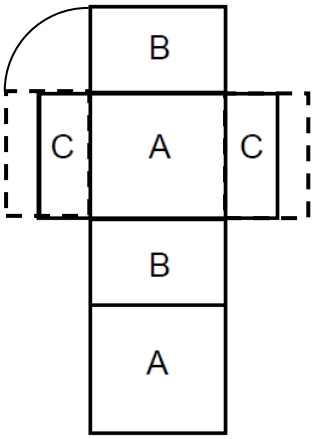

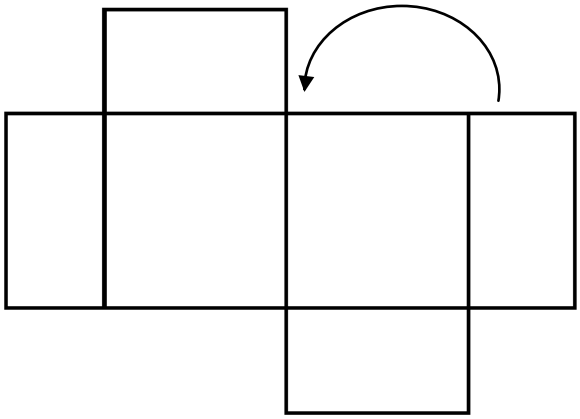

Was ist hier falsch? Korrigiere!

3.

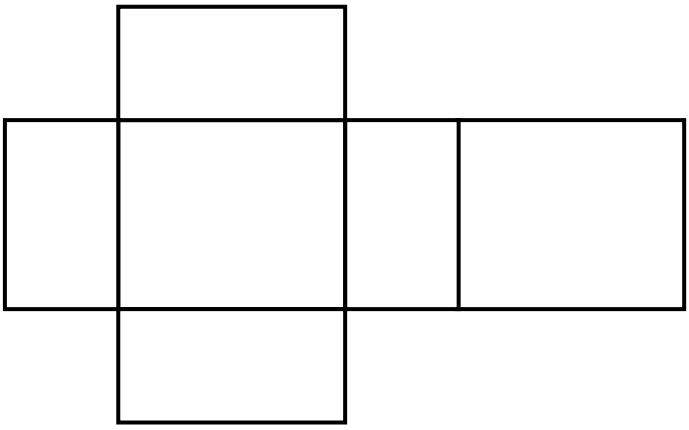

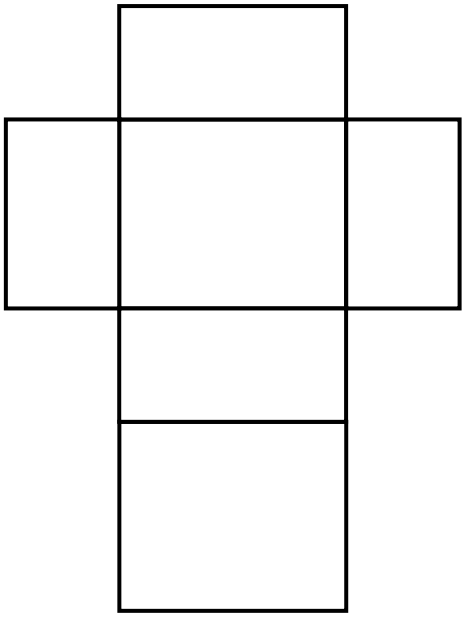

Zeichne eine Quaderabwicklung mit Länge 3 cm, Breite 2,5 cm und Höhe 1,5 cm.